Eigenschaften von Funktionen

Graph	1 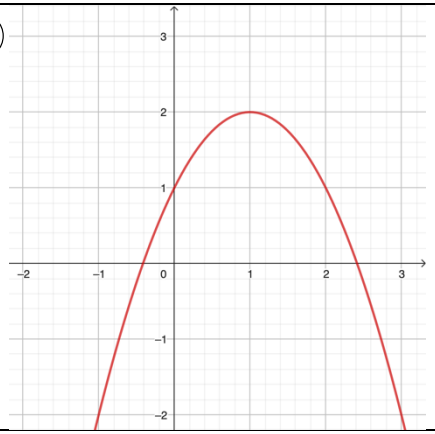	2 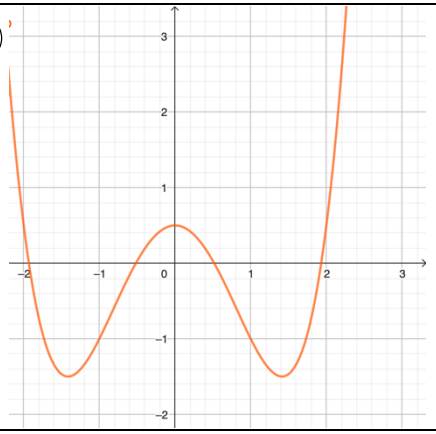	3 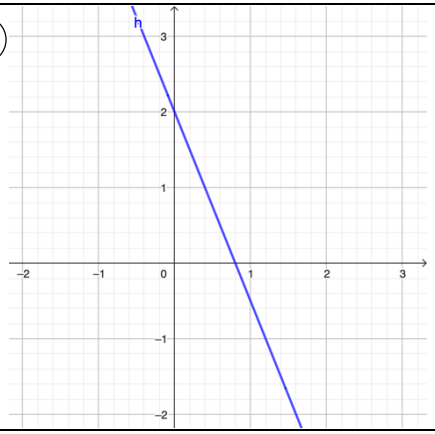
Grad der Funktion			
Symmetrie			
Charakteristische Punkte *(konkrete Werte der Punkte abschätzen)*			

Graph	4 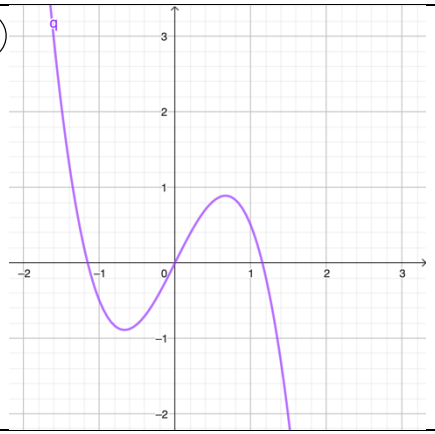	5 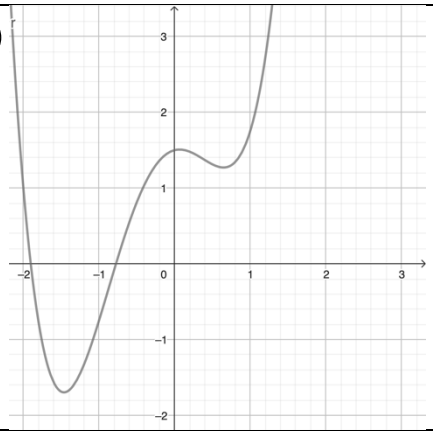	6 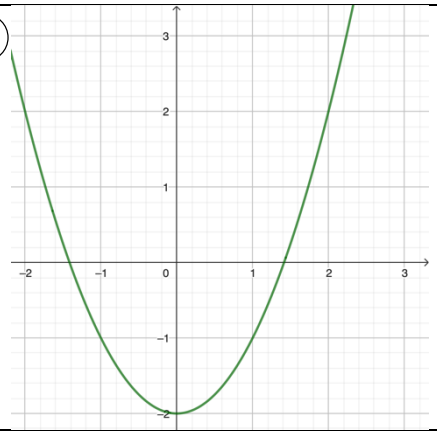
Grad der Funktion			
Symmetrie			
Charakteristische Punkte *(konkrete Werte der Punkte abschätzen)*			

Aufgabe:
Fülle die Tabelle aus.
(Recherchiere die Fachbegriffe, wenn du nicht mehr weißt, was damit gemeint ist)